Mathe mit dem kleinen Professor

Rund um den Zahlenstrahl

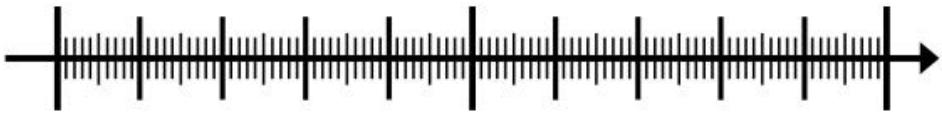

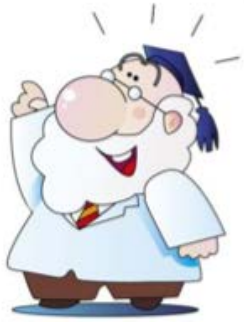

© matobe-Verlag - Kerstin Breuer & Valessa Scheufler

Dieses Heft gehört: _____

Mathe mit dem kleinen Professor

Das Heftchen besteht aus 40 Seiten mit zahlreichen (gängigen) Übungen rund um den Zahlenstrahl im Zahlenbereich bis 100. Die Übungen sind auf unterschiedlichen Schwierigkeitsstufen und entsprechend gekennzeichnet. Für jedes Kind wäre also ein individuelles Heft denkbar.

Mit dem Heft können die Kinder selbstständig Übungen zum Zahlenstrahl bearbeiten.
Somit eignet es sich als Freiarbeitsmaterial und bietet eine optimale Ergänzung zum Mathematik-Buch oder kann als vertiefendes / differenzierendes Material eingesetzt werden.

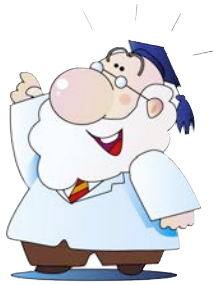

© matobe-Verlag - Kerstin Breuer & Valessa Scheufler

Mathe mit dem kleinen Professor

Rund um den Zahlenstrahl

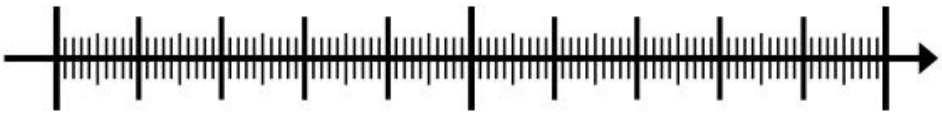

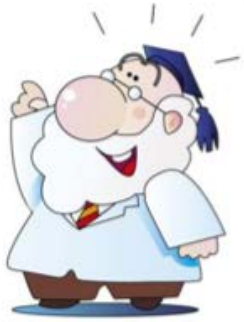

© matobe-Verlag - Kerstin Breuer & Valessa Scheufler

Dieses Heft gehört: _____

Mathe mit dem kleinen Professor

Rund um den Zahlenstrahl

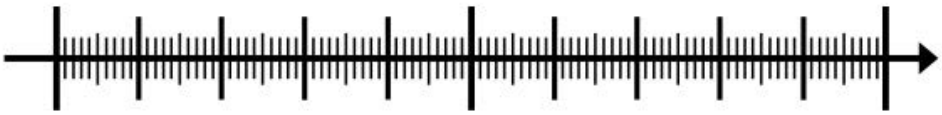

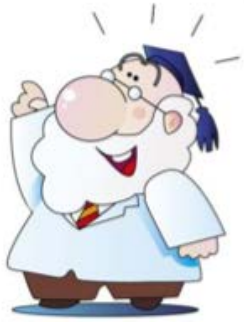

© matobe-Verlag - Kerstin Breuer & Valessa Scheufler

Dieses Heft gehört: _____

Kannst du die Zahlen der Reihe nach auf die T-Shirts schreiben?

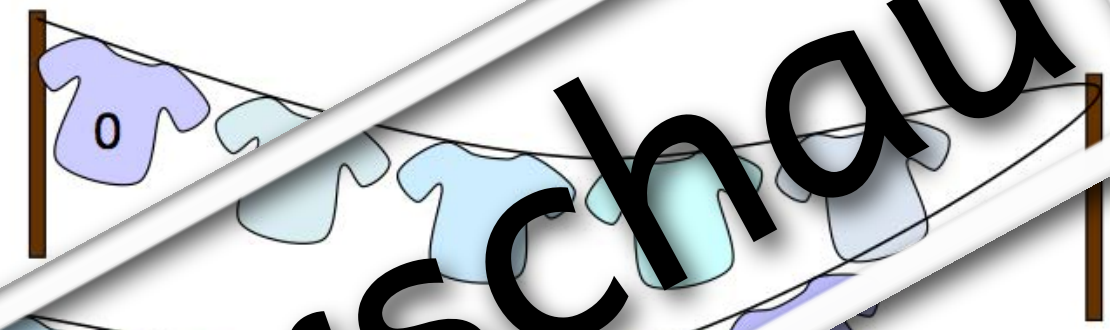

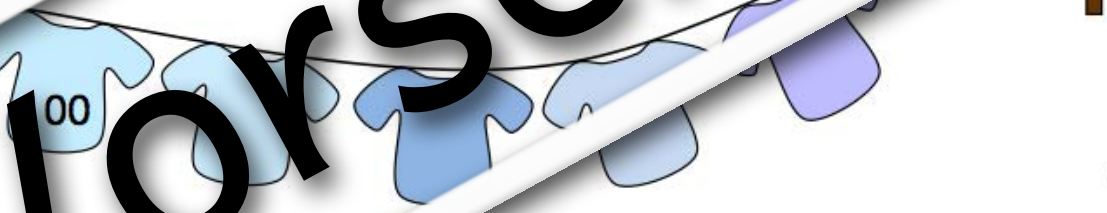

94 41 22 79 34 57 13 68

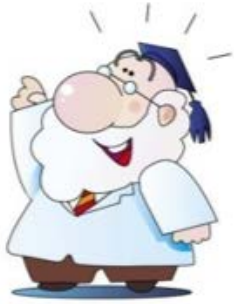

Vorschau

© matobe-Verlag - Kerstin Breuer & Valessa Scheufler

Kannst du die Zahlen der Reihe nach auf die T-Shirts schreiben?

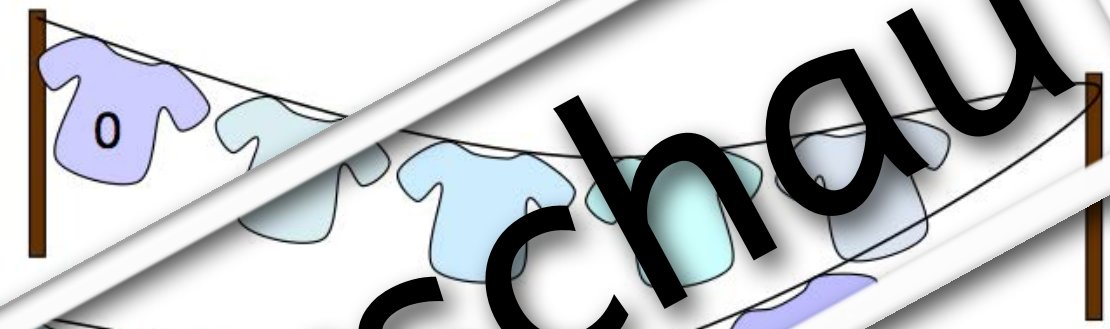

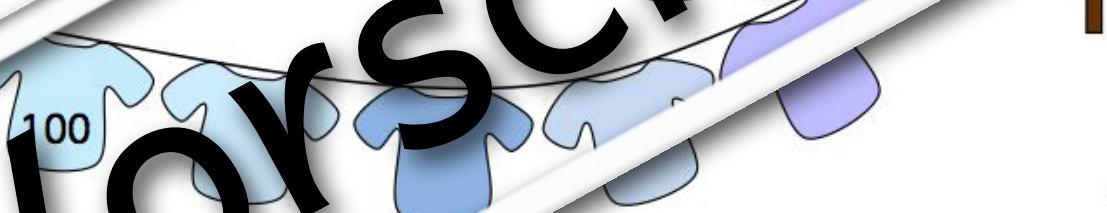

94 41 22 79 34 57 13 68

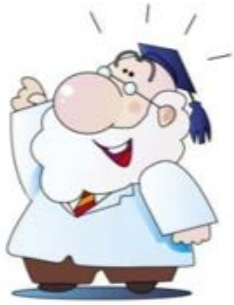

Vorschau

© matobe-Verlag - Kerstin Breuer & Valessa Scheufler

Springe am Zahlenstrahl.

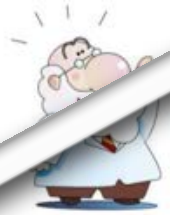

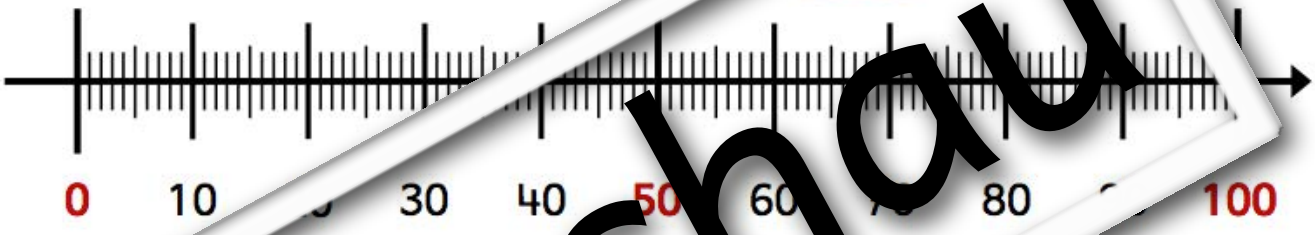

Springe 10 Mal auf dem Zahlenstrahl und notiere die Zahlen.

ab 10 (+ 4)

ab 15 (+ 5)

ab 60 (+ 2)

Vorschau

© matobe-Verlag - Kerstin Breuer & Valessa Scheufler

Springe am Zahlenstrahl.

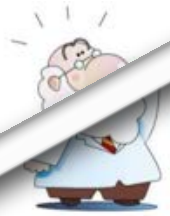

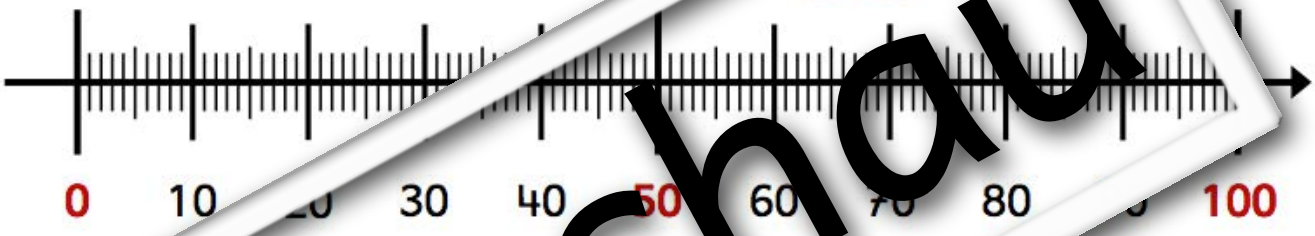

Springe 10 Mal auf dem Zahlenstrahl und notiere die Zahlen.

ab 10 (+ 4)

ab 15 (+ 5)

ab 60 (+ 2)

Vorschau

© matobe-Verlag - Kerstin Breuer & Valessa Scheufler

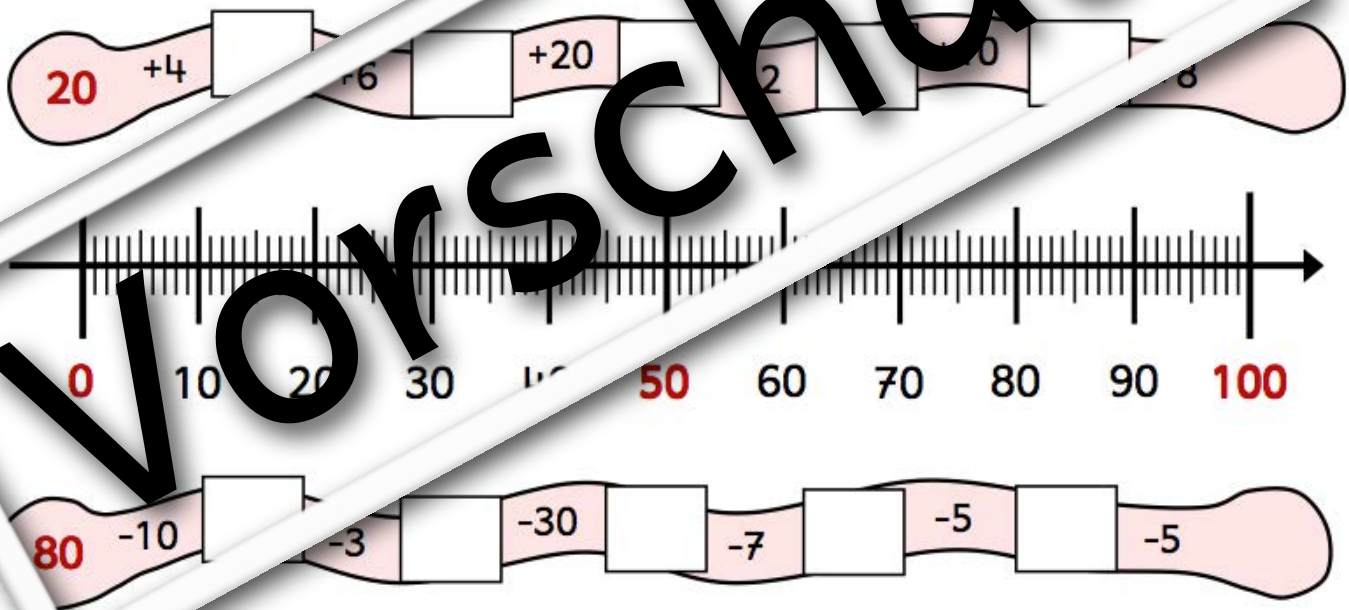

Löse die Aufgaben mit
Hilfe des Zahlenstrahls.

Vorschau

© matobe-Verlag - Kerstin Breuer & Valessa Scheufler

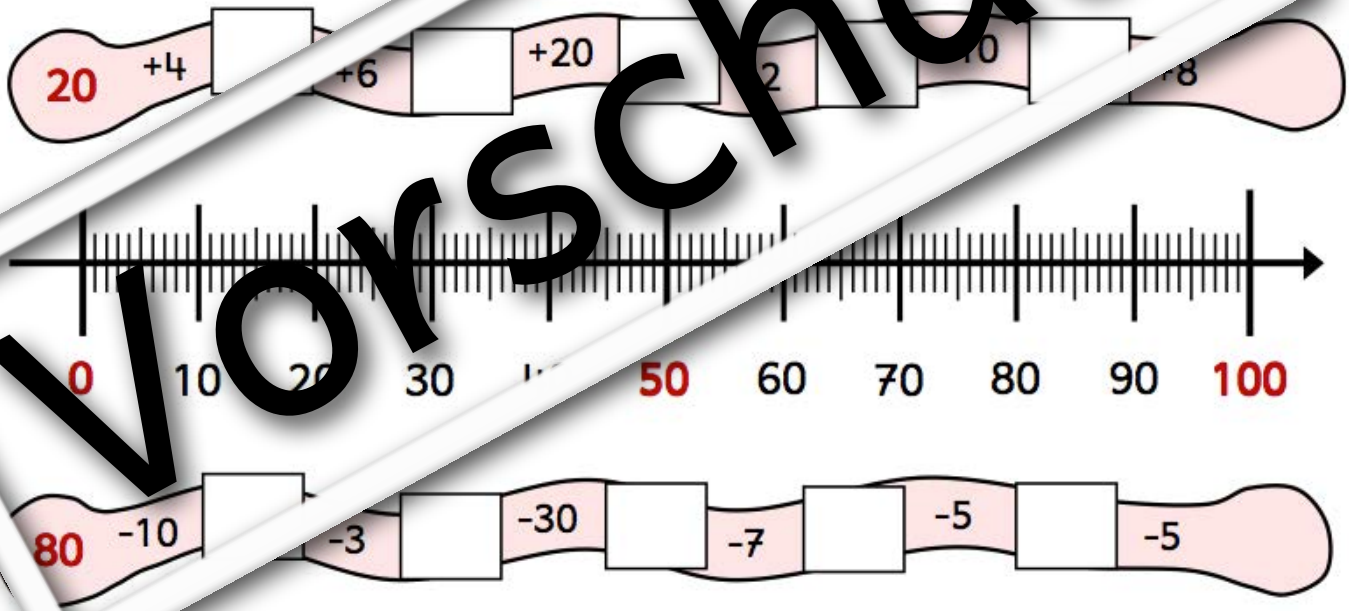

Löse die Aufgaben mit
Hilfe des Zahlenstrahls

Vorschau

© matobe-Verlag - Kerstin Breuer & Valessa Scheufler

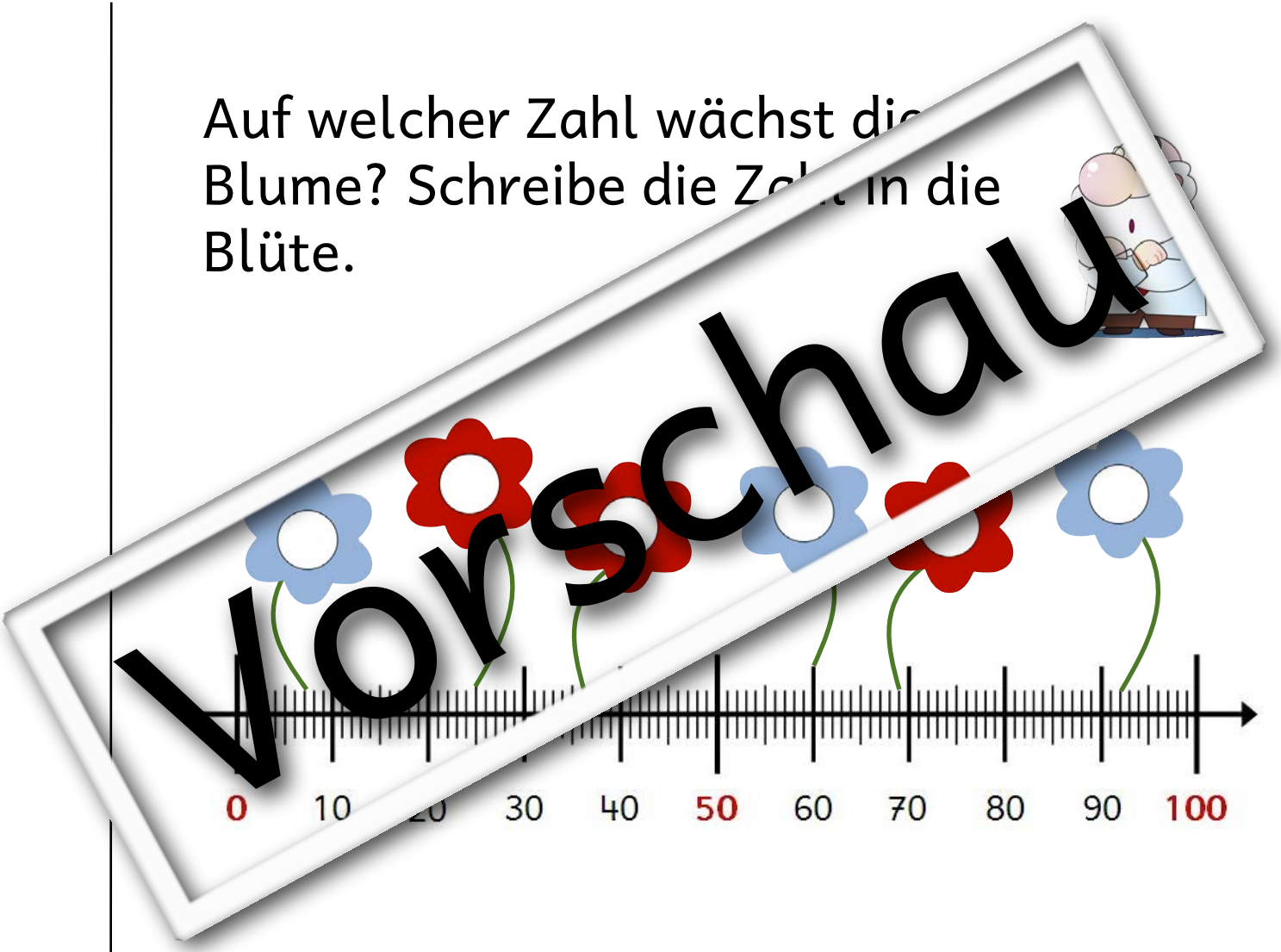

Auf welcher Zahl wächst die Blume? Schreibe die Zahl in die Blüte.

Vorschau

© matobe-Verlag - Kerstin Breuer & Valessa Scheufler

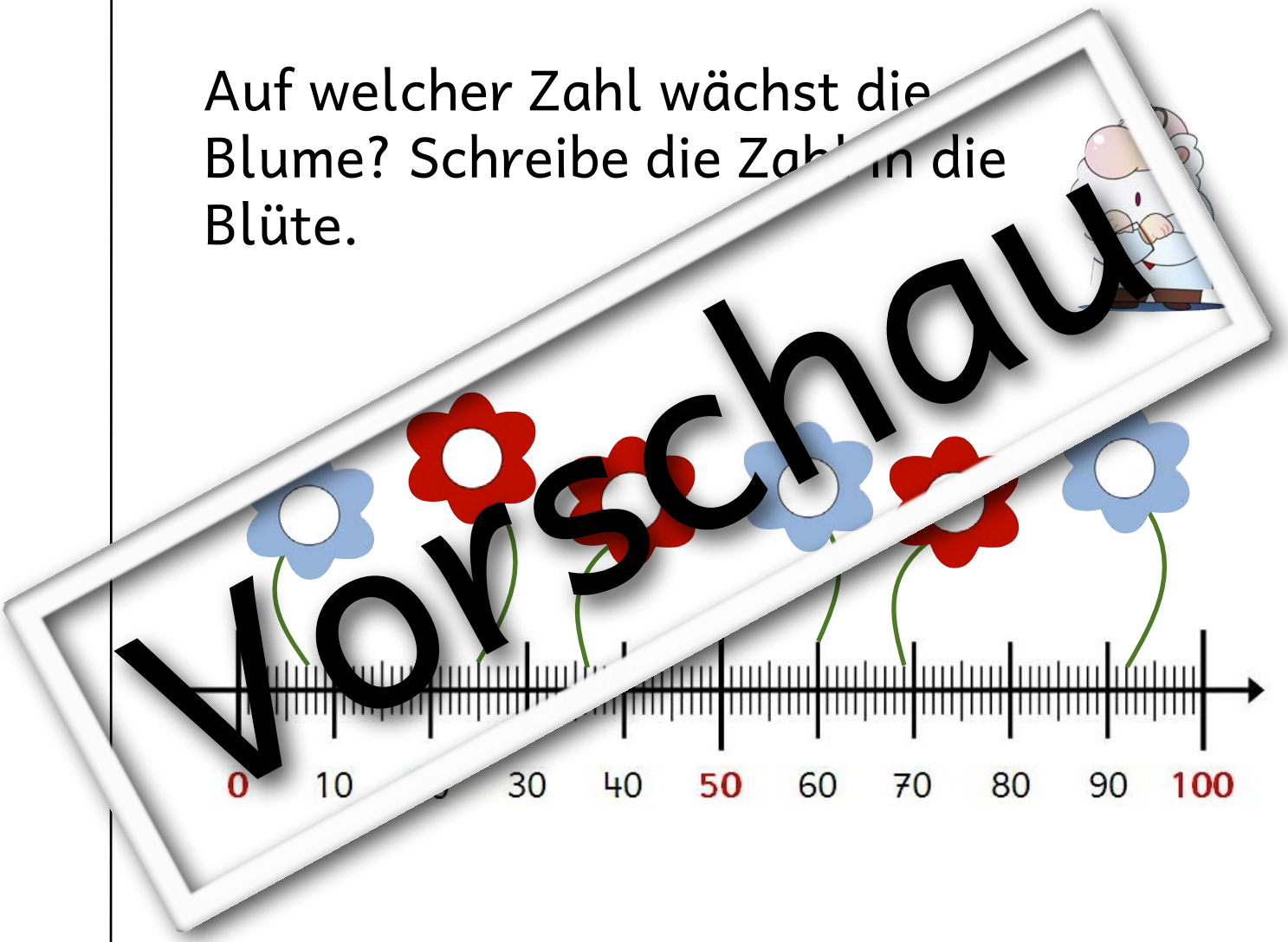

Auf welcher Zahl wächst die Blume? Schreibe die Zahl in die Blüte.

Vorschau

© matobe-Verlag - Kerstin Breuer & Valessa Scheufler

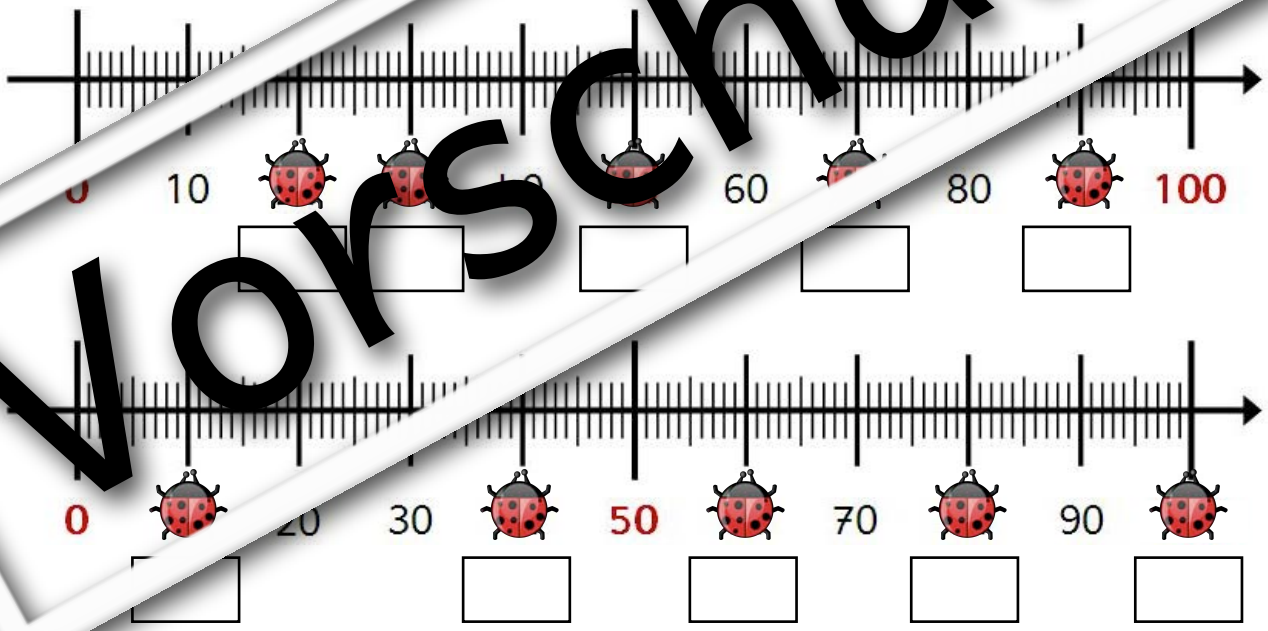

Auf welchen Zahlen sitzt der Marienkäfer? Schreibe die Zahlen in die Kästchen.

Vorschau

© matobe-Verlag - Kerstin Breuer & Valessa Scheufler

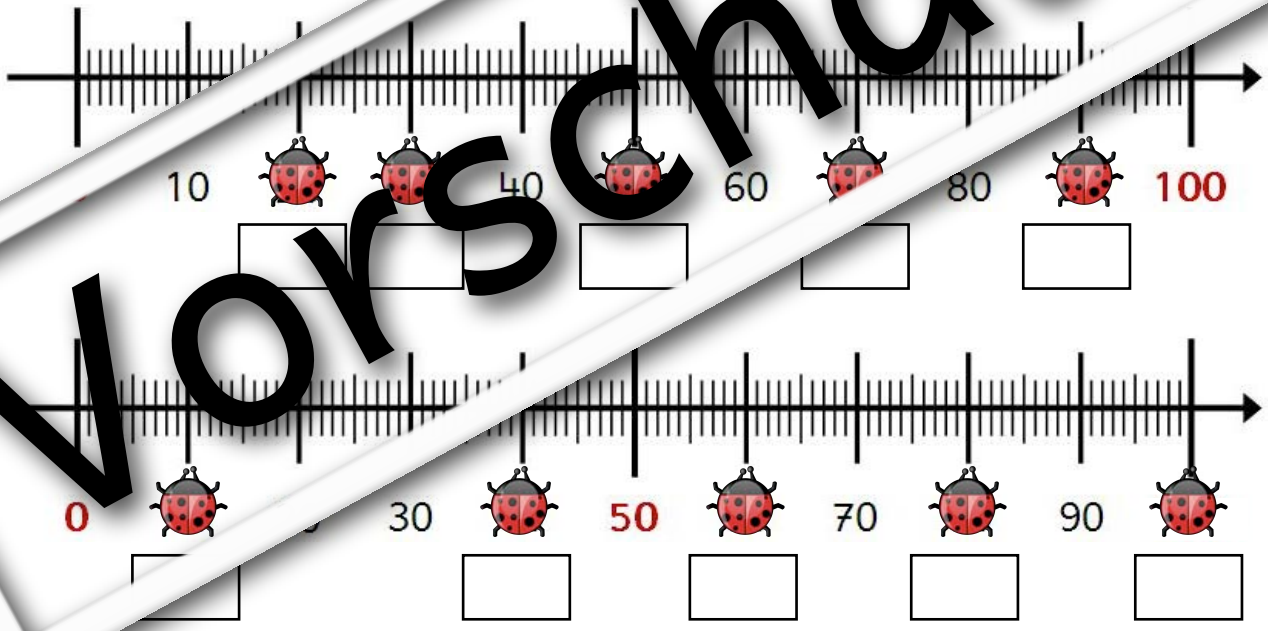

Auf welchen Zahlen sitzt der Marienkäfer? Schreibe die Zahlen in die Kästchen.

Vorschau

© matobe-Verlag - Kerstin Breuer & Valessa Scheufler

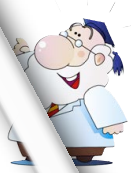

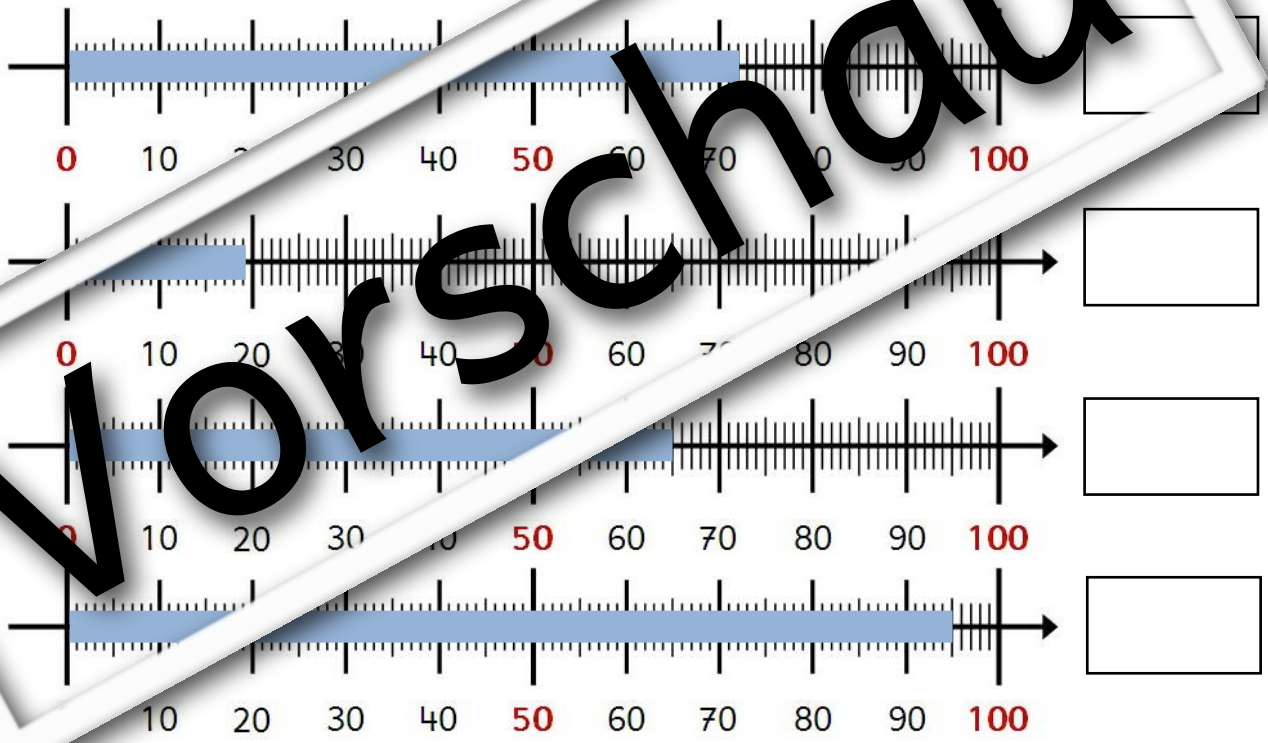

Bei welcher Zahl endet der Balken?

Vorschau

© matobe-Verlag - Kerstin Breuer & Valessa Scheufler

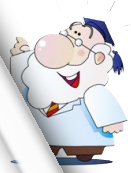

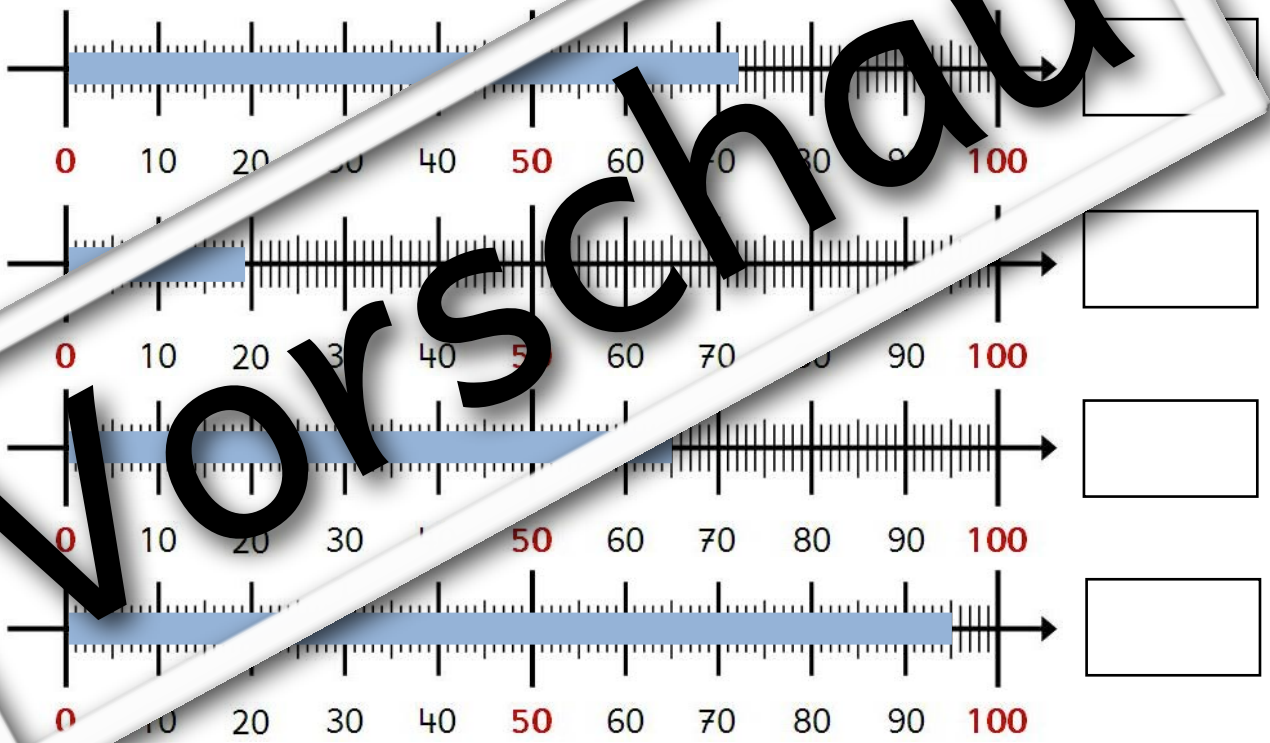

Bei welcher Zahl endet der Balken?

Vorschau

© matobe-Verlag - Kerstin Breuer & Valessa Scheufler